4º ANO

MATEMÁTICA

RUBRICA:

Nome: _____

Data: __/__/___

INFORMAÇÃO: _____

ÁREA

1 –

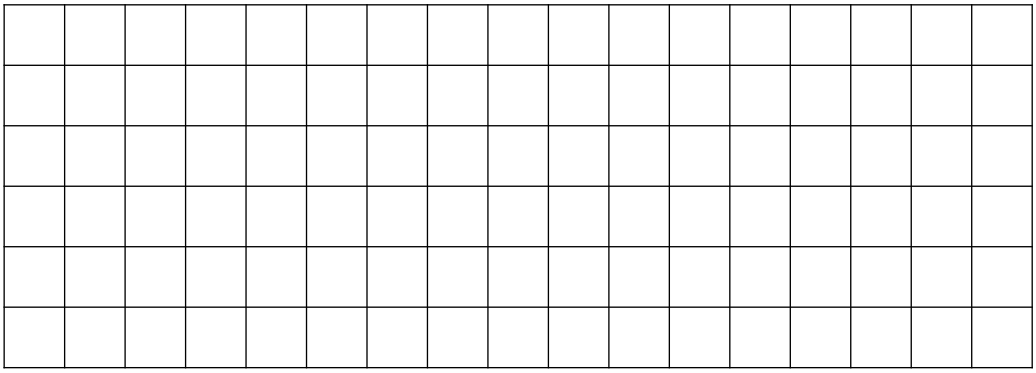

No quadriculado abaixo, constrói 3 figuras diferentes com área de 8 □.

2 –

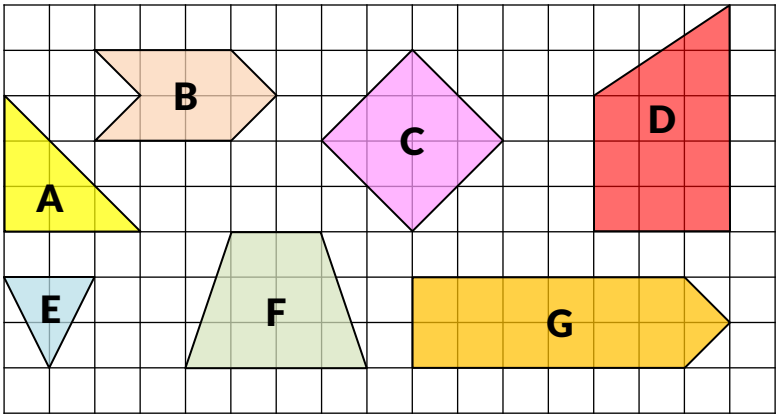

Observa as imagens e indica a área de cada uma, tendo como unidade de medida de área o □.

2.1 – Calcula a área de cada figura, tendo em conta que a unidade de área é ◺.