1º ANO

# MATEMÁTICA

RUBRICA :

**Nome :** _____

**Data :** ___/___/____

INFORMAÇÃO : _____

## Gráfico de Pontos

**1**

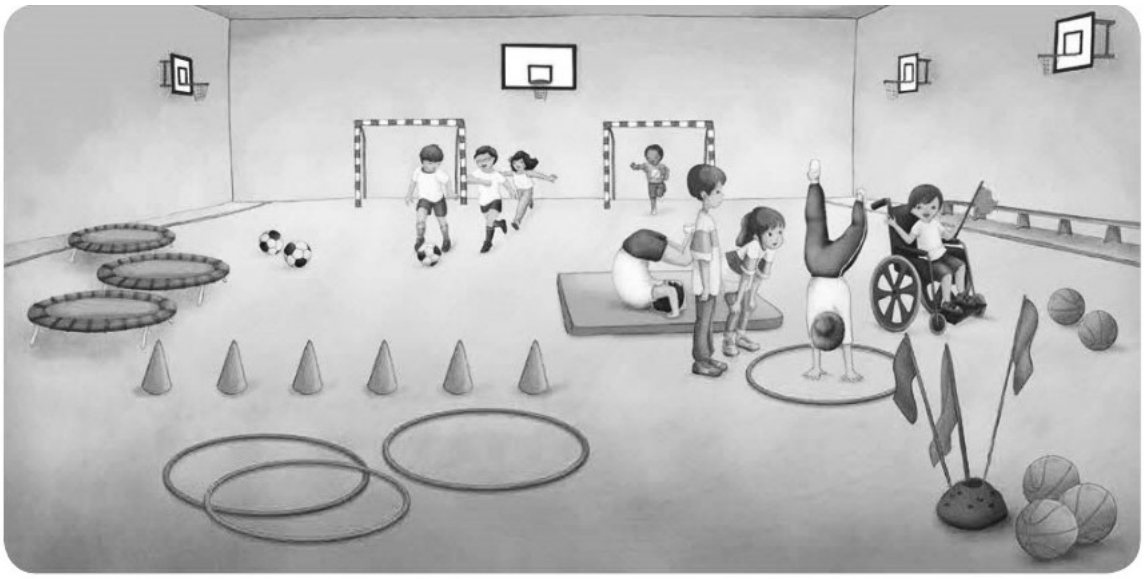

– Observa a imagem.

**1.1.**

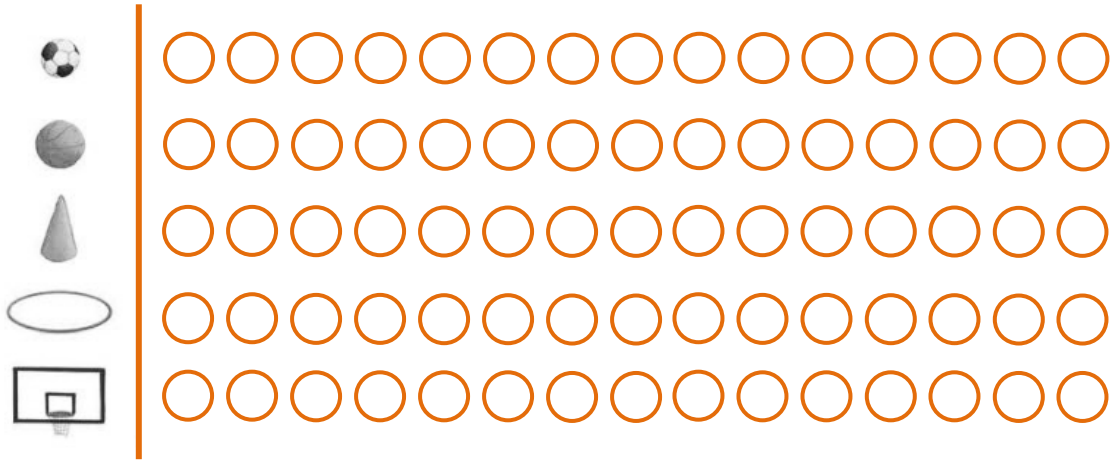

– Pinta um ◯ por cada elemento encontrado.

**1.2.** – Seleciona, com **X**, de acordo com o gráfico anterior.

Há mais ▣ do que ⊓. Sim ◯ Não ◯

Há tantos ⬭ como ▲. Sim ◯ Não ◯

Há menos ▲ do que ▮. Sim ◯ Não ◯

Há tantos ⬬ como ⊓. Sim ◯ Não ◯